MOKYSIMĖS SKAIČIUOTI! SUSKAIČIUOK KIEK YRA OBJEKTŲ IR APVESK TEISINGĄ ATSAKYMĄ.

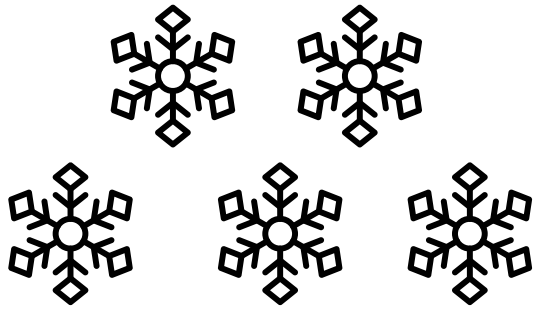

3 4 5

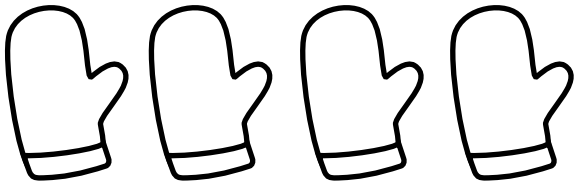

2 4 6

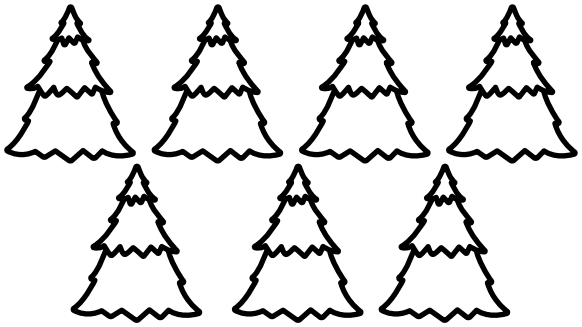

5 6 7

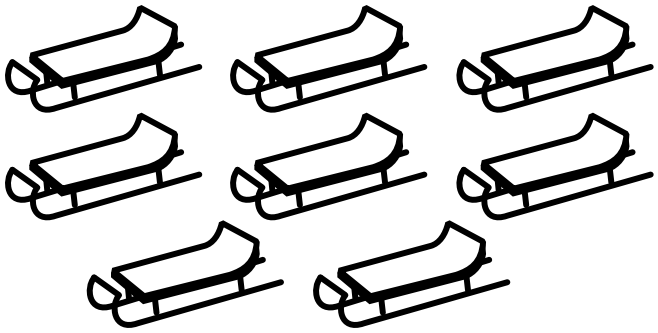

5 7 8

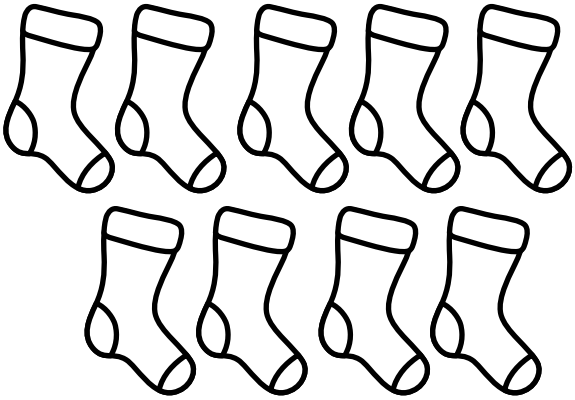

7 8 9

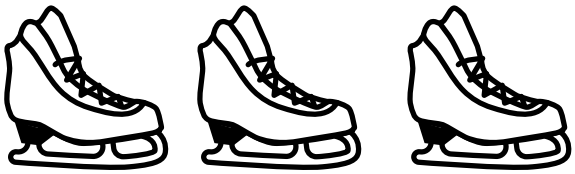

3 4 5

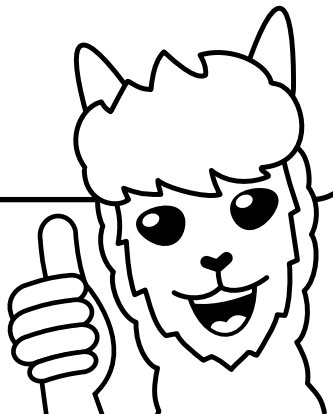

MOKYSIMĖS SKAIČIUOTI! SUSKAIČIUOK KIEK YRA OBJEKTŲ IR APVESK TEISINGĄ ATSAKYMĄ.

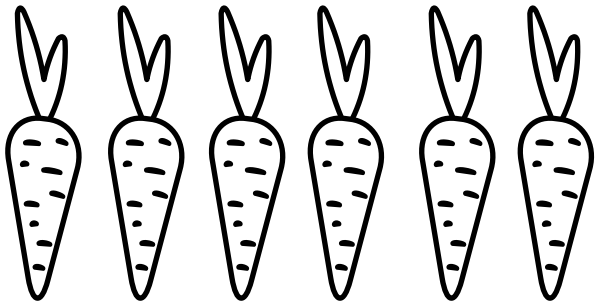

4 6 7

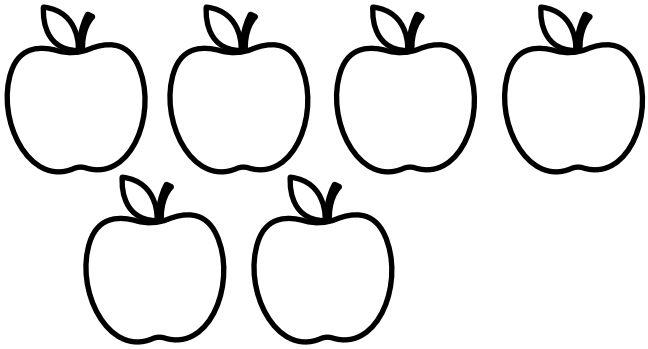

4 5 6

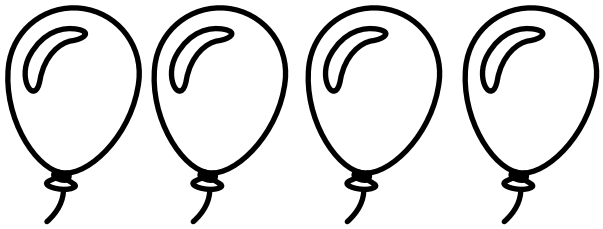

3 4 5

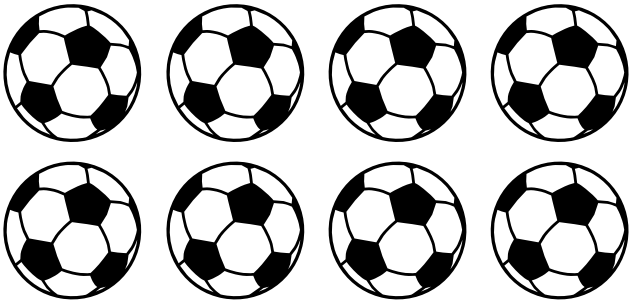

5 7 8

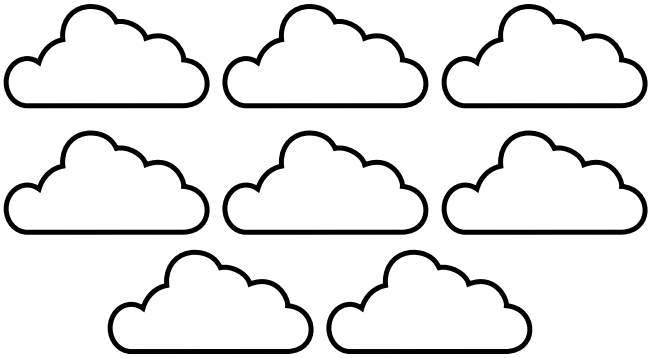

7 8 9

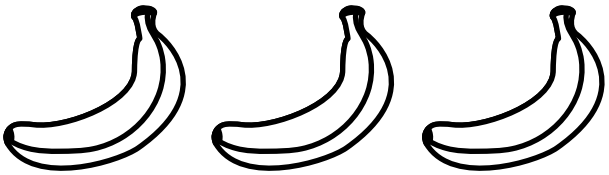

3 4 5

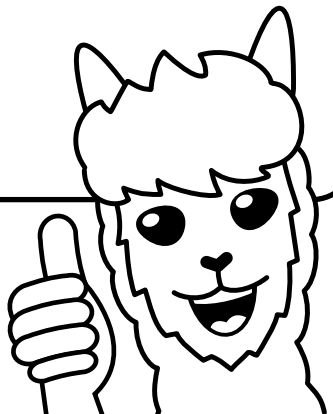

NUSPALVINK REIKIAMĄ DAIKTŲ KIEKĮ!

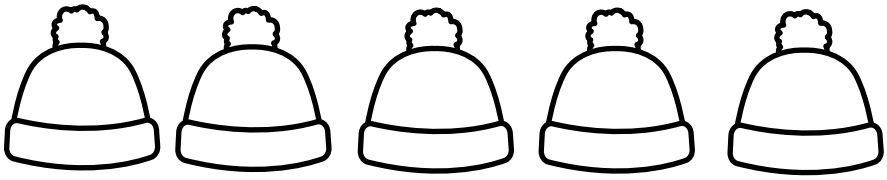

4

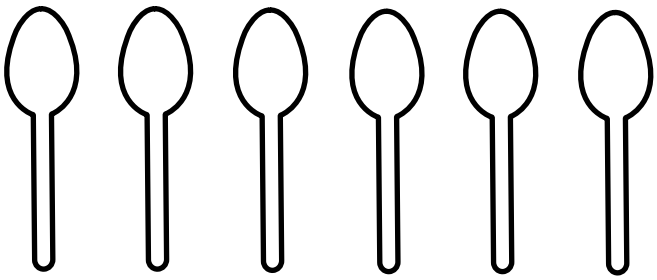

5

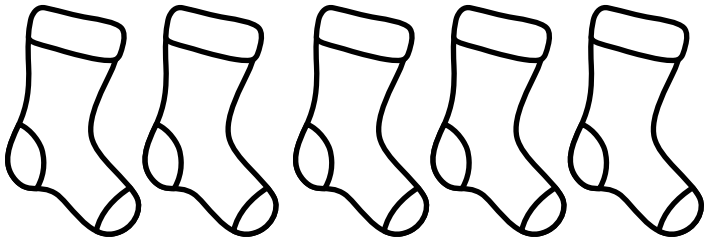

3

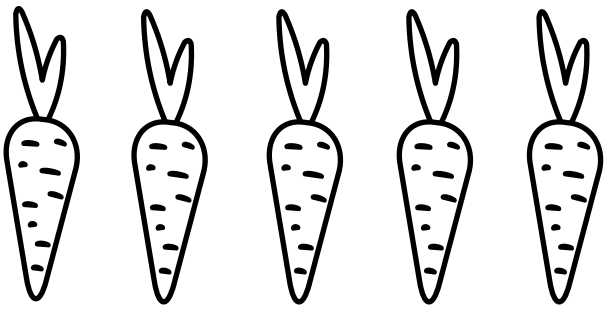

2

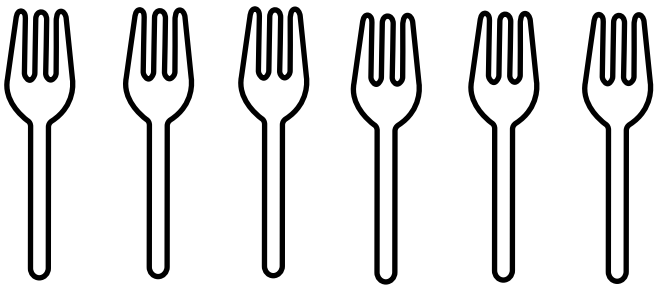

6

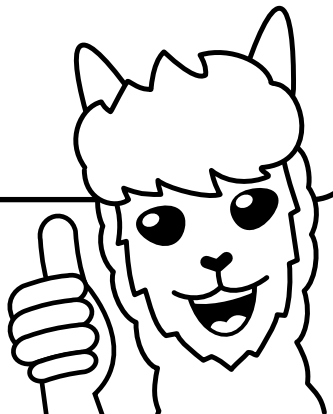

NUSPALVINK REIKIAMĄ DAIKTŲ KIEKĮ!

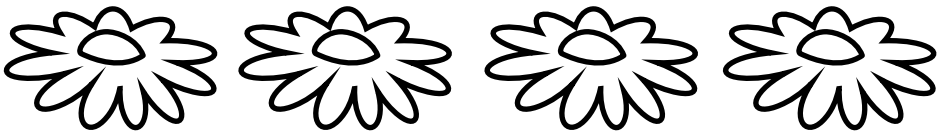

3

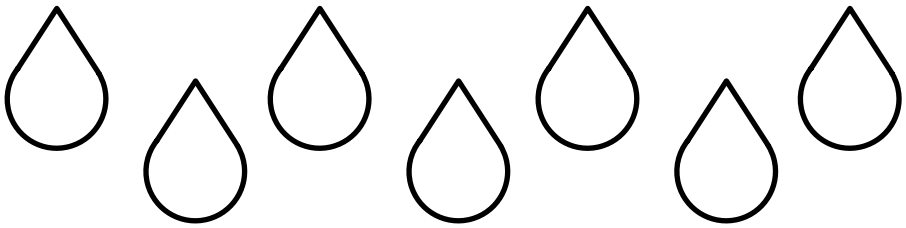

6

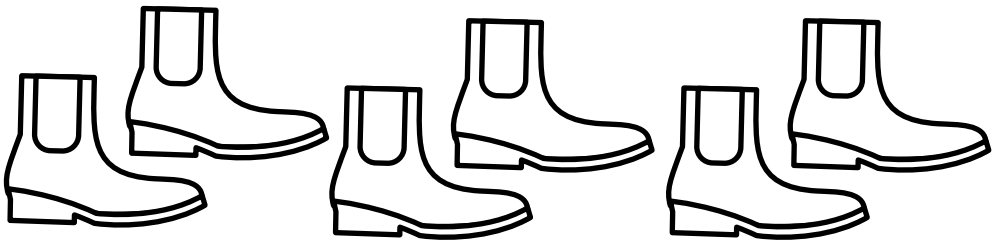

4

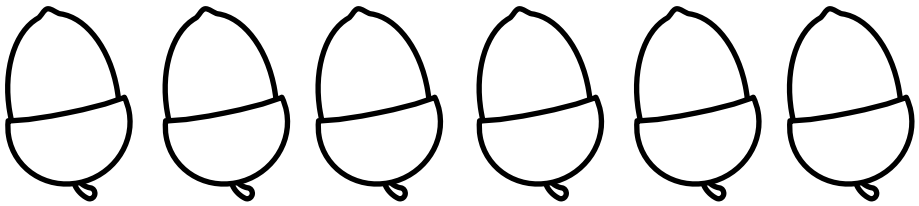

5

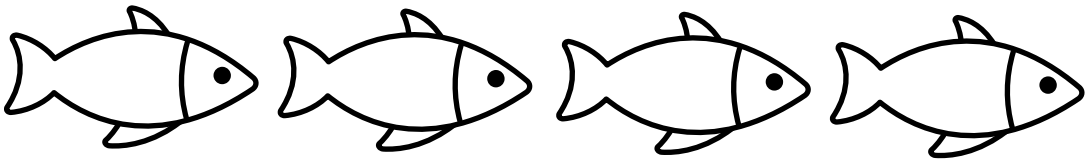

2

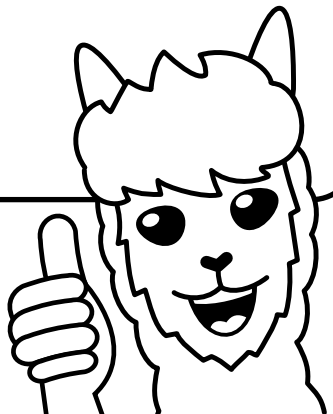

ALPA KIDS

Skaitmeniniai edukaciniai žaidimai lietuvių kalba

alpakids.com