НАВЧІМОСЯ РАХУВАТИ! ПОРАХУЙ ПРЕДМЕТИ І ПОЗНАЧ ПРАВИЛЬНУ ВІДПОВІДЬ.

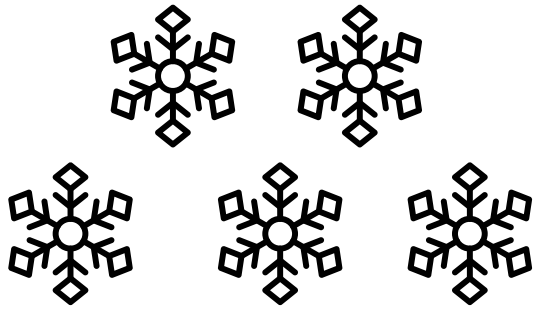

3 4 5

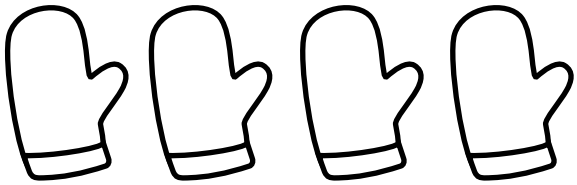

2 4 6

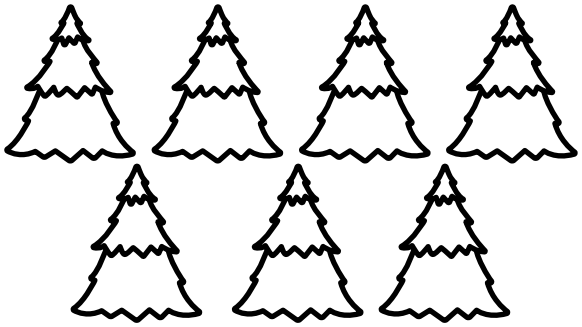

5 6 7

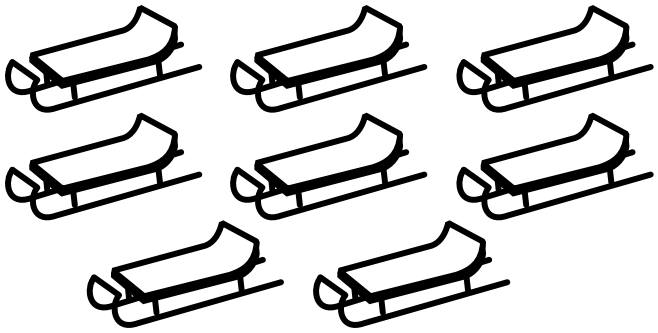

5 7 8

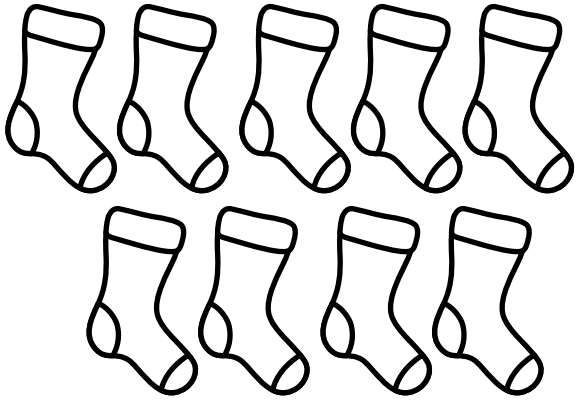

7 8 9

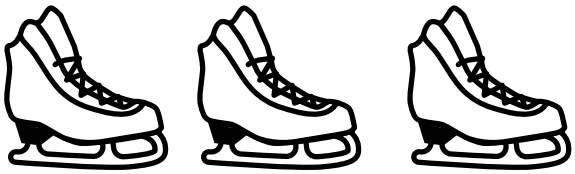

3 4 5

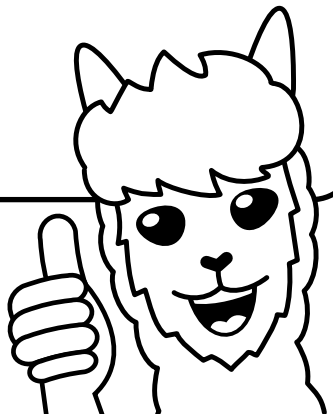

ALPA KIDS

Цифрові навчальні ігри українською мовою

alpakids.com

НАВЧІМОСЯ РАХУВАТИ! ПОРАХУЙ ПРЕДМЕТИ І ПОЗНАЧ ПРАВИЛЬНУ ВІДПОВІДЬ.

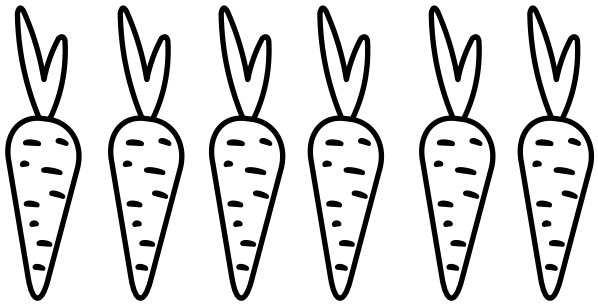

4 6 7

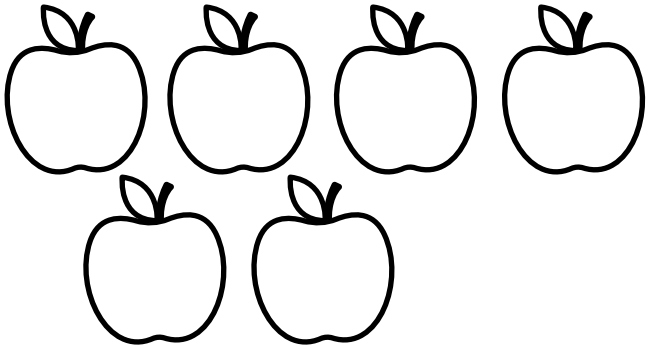

4 5 6

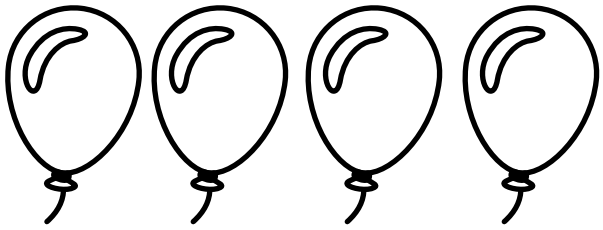

3 4 5

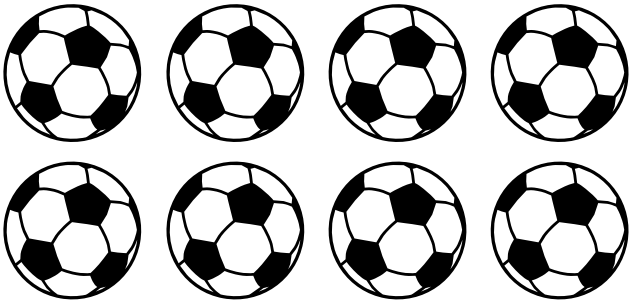

5 7 8

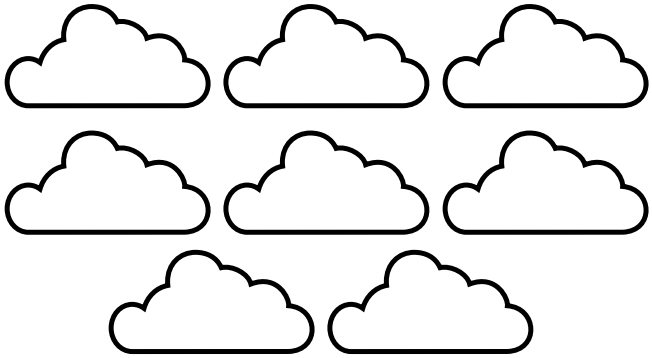

7 8 9

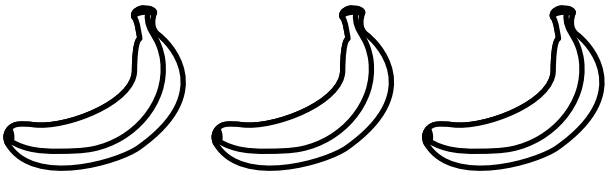

3 4 5

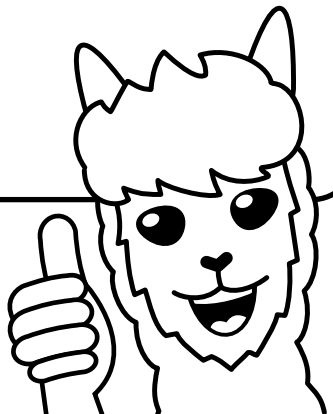

ALPA KIDS

Цифрові навчальні ігри українською мовою

alpakids.com

РОЗФАРБУЙ ПРАВИЛЬНУ КІЛЬКІСТЬ ПРЕДМЕТІВ.

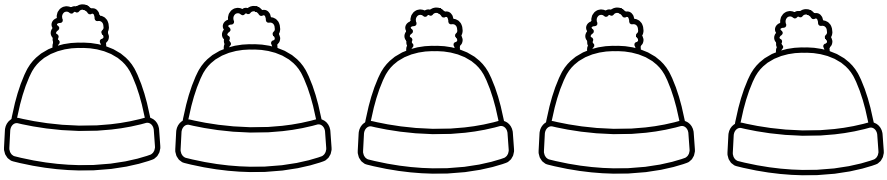

4

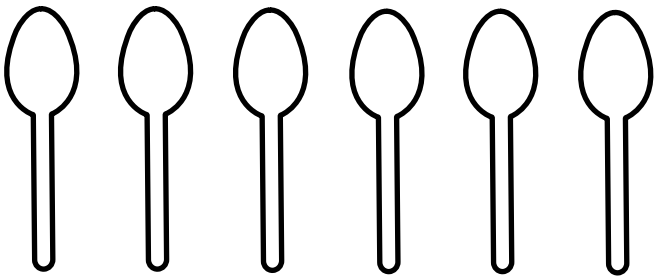

5

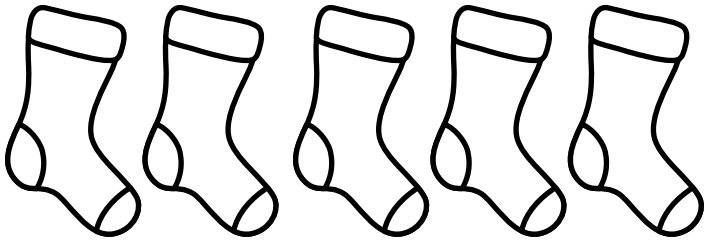

3

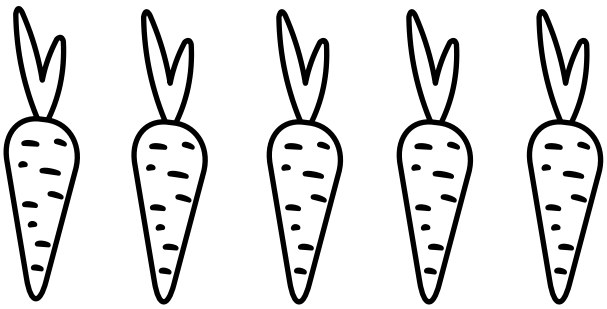

2

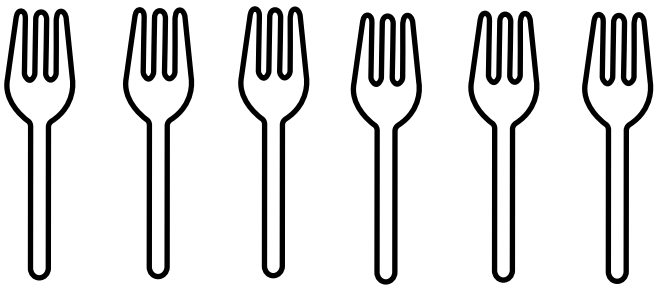

6

ALPA KIDS

Цифрові навчальні ігри українською мовою

alpakids.com

РОЗФАРБУЙ ПРАВИЛЬНУ КІЛЬКІСТЬ ПРЕДМЕТІВ.

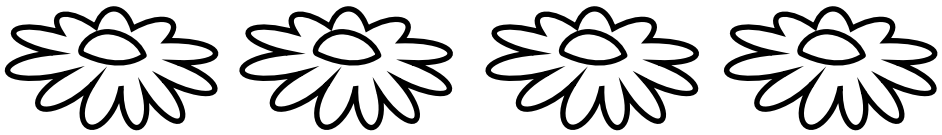

3

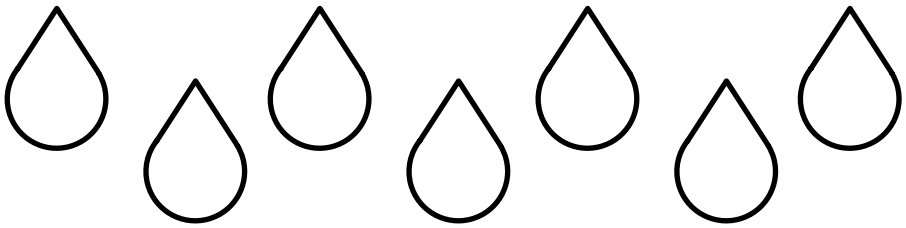

6

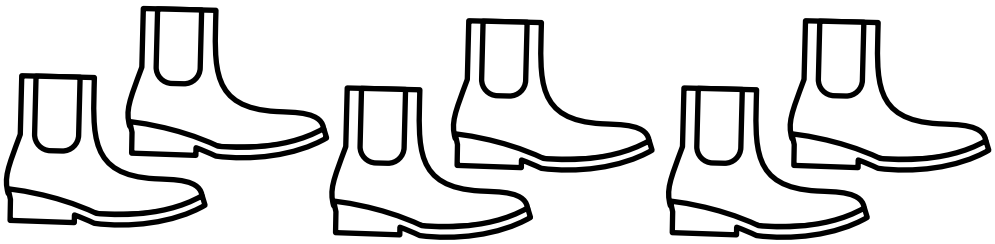

4

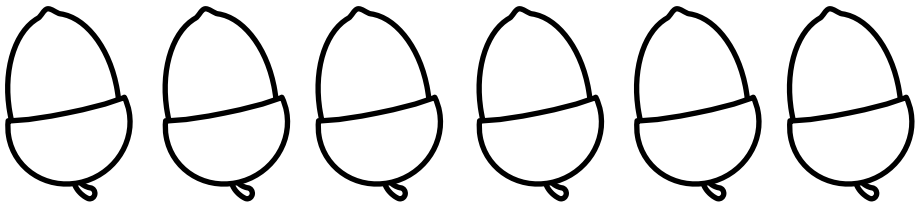

5

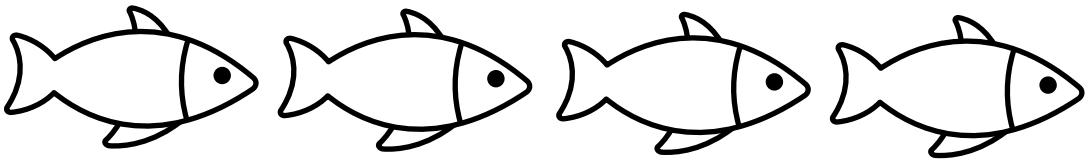

2

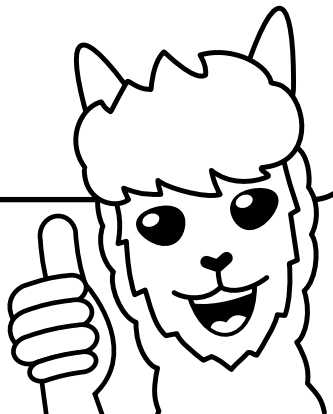

ALPA KIDS

Цифрові навчальні ігри українською мовою

alpakids.com