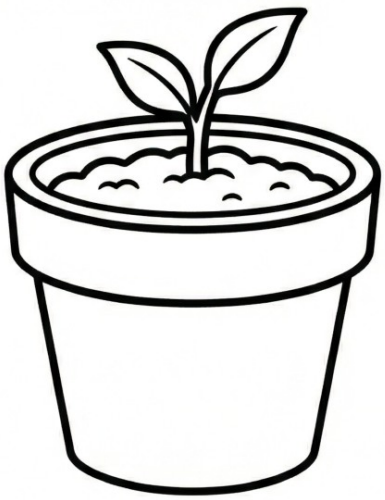

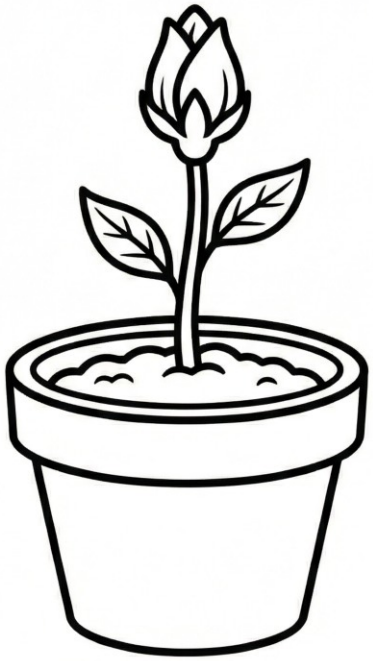

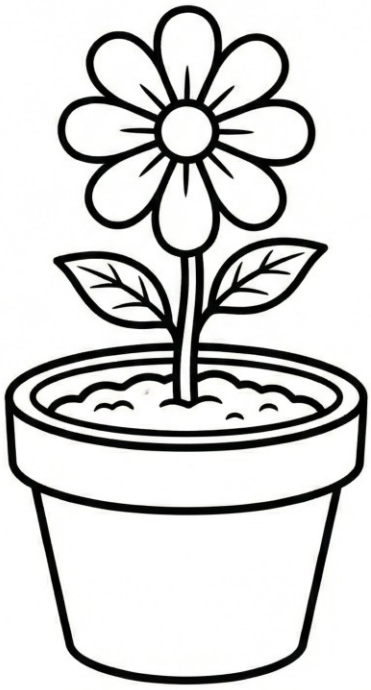

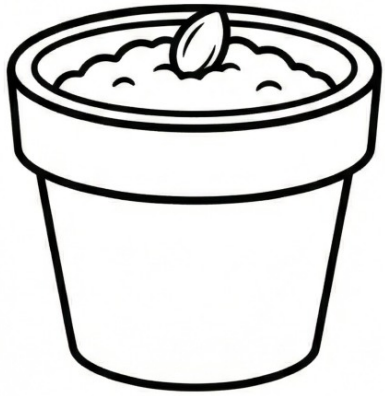

HVORDAN VOKSER BLOMSTEN? VIS DEN RIGTIGE RÆKKEFØLGE VED AT NUMMERERE BILLEDERNE FRA 1 TIL 4.

ALPA KIDS

Digitale undervisningsspil på dansk

alpakids.com

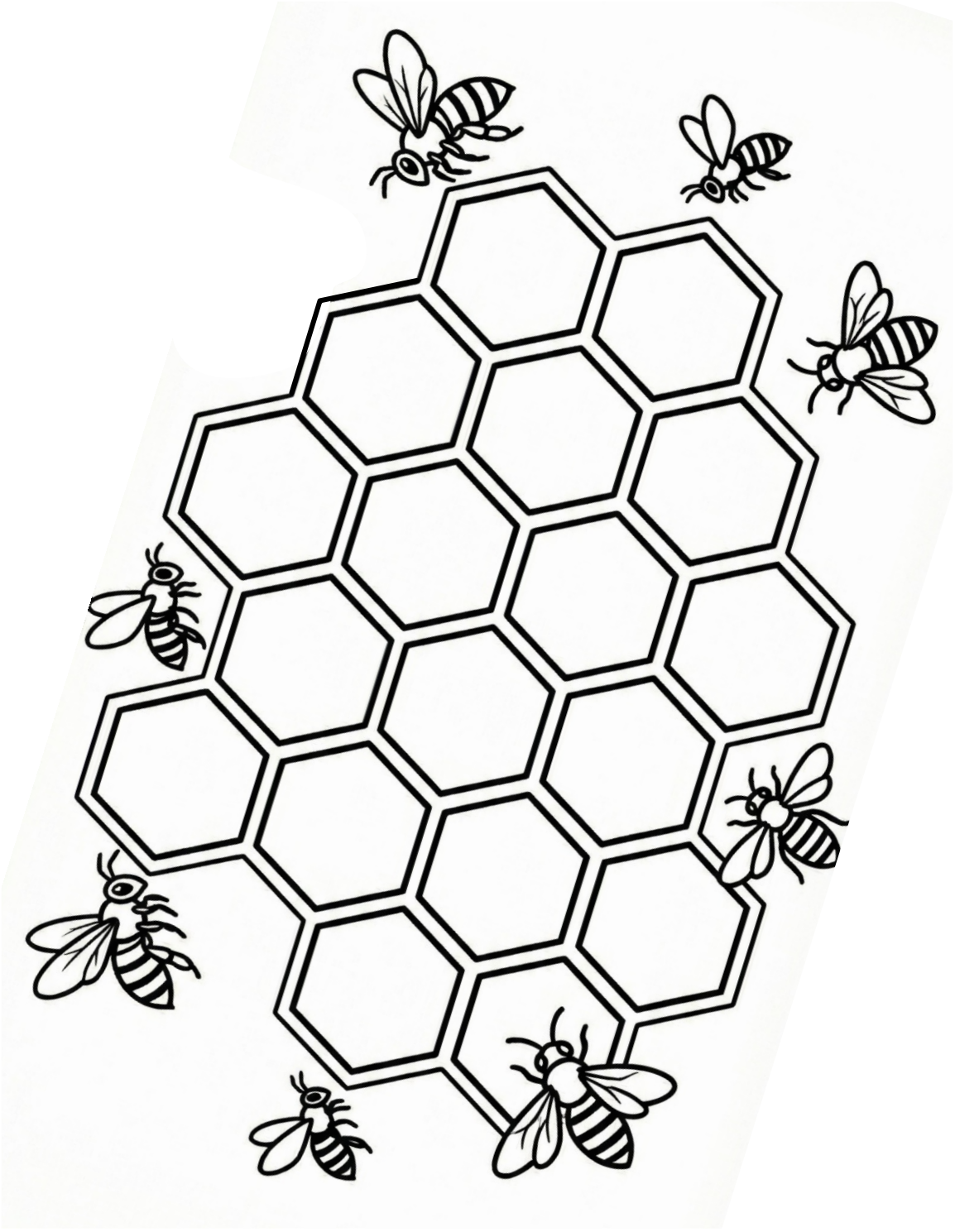

BIER ER KLOGE MATEMATIKERE! TÆL ALLE CELLERNE I BIKAGEN. HVIS DU FARVER SYV AF DEM GULE, HVOR MANGE VIL SÅ STADIG VÆRE HVIDE? SVAR:

HVOR MANGE FORMER ER DER?

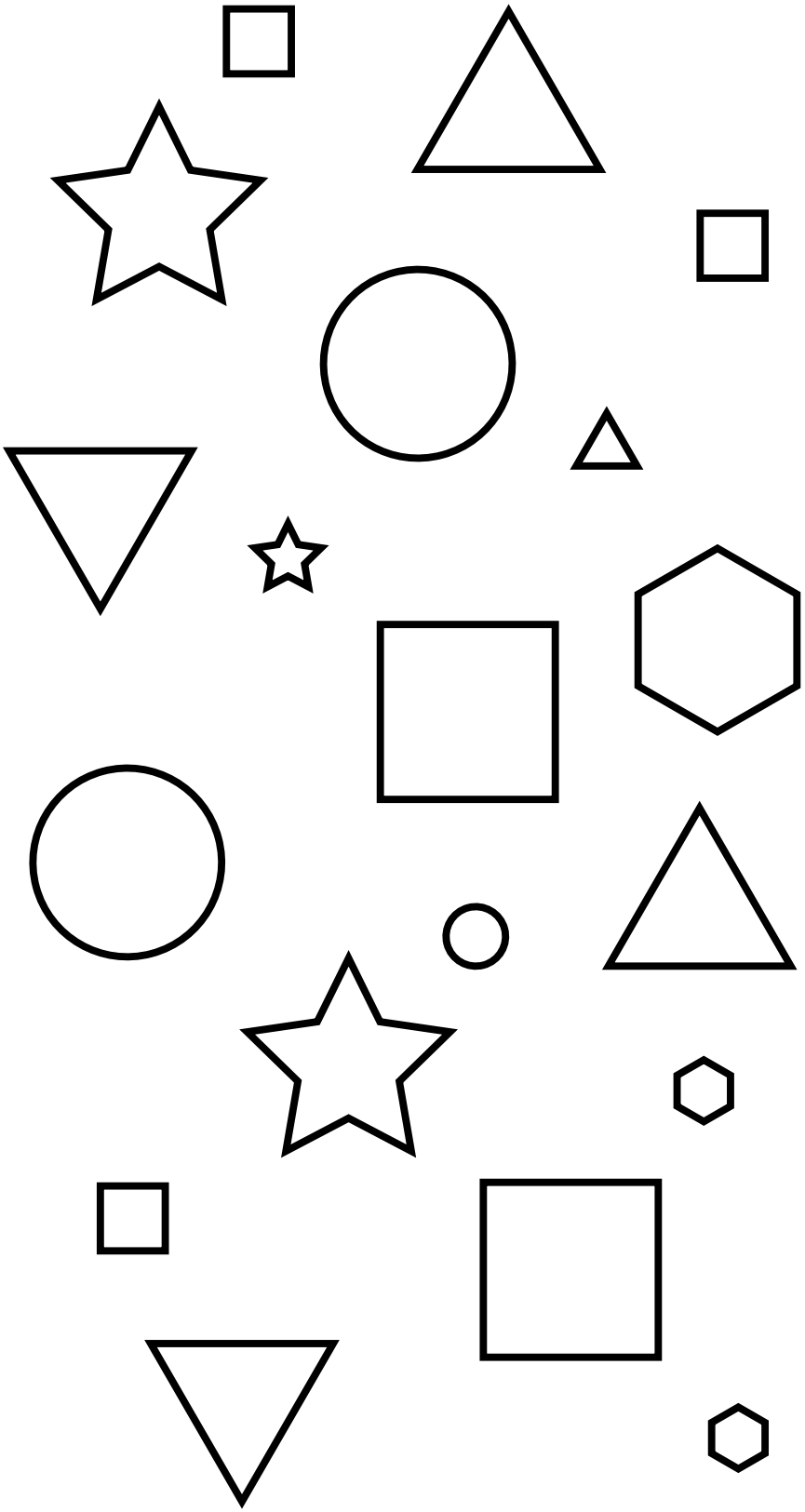

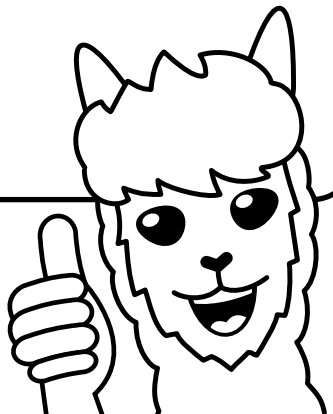

REKTANGLER?

TREKANTER?

CIRKLER?

SMÅ FORMER?

ALPA KIDS

Digitale undervisningsspil på dansk

alpakids.com

**BIER HAR MEGET TRAVLT! SÆT RING OM DE TING,
EN BI SKAL BRUGE FOR AT LEVE OG LAVE HONNING.**

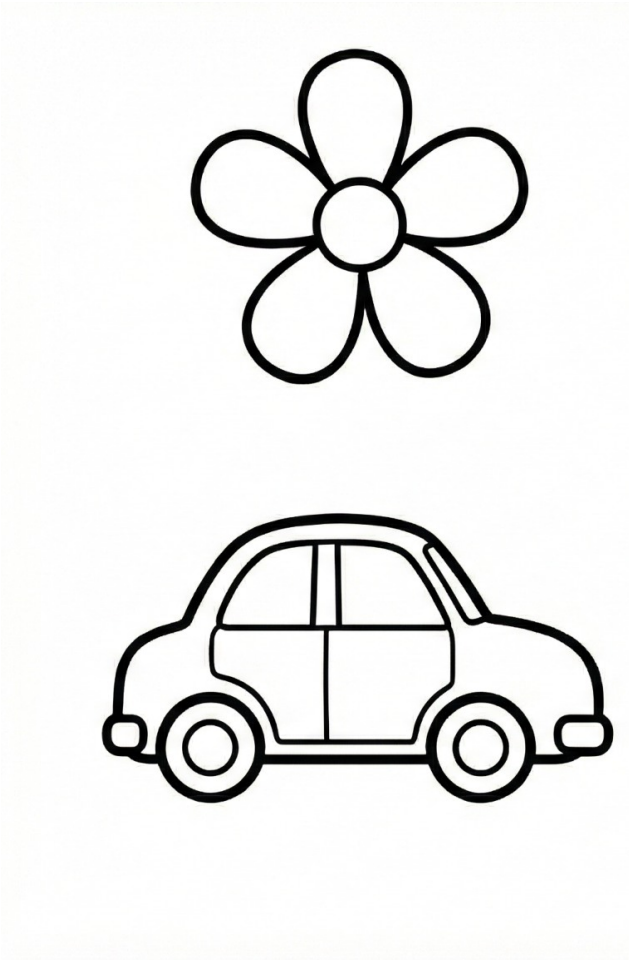

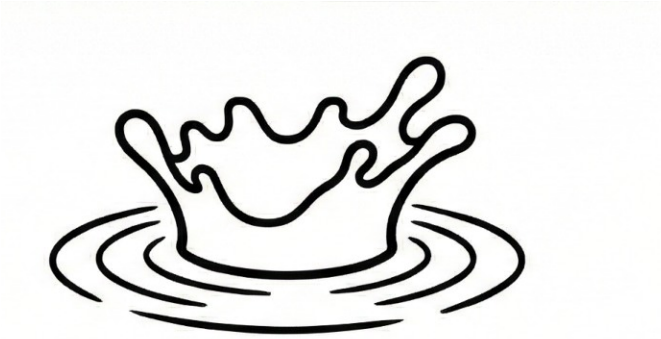

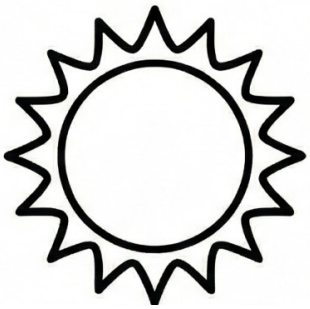

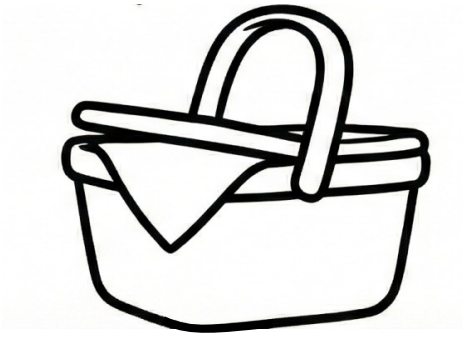

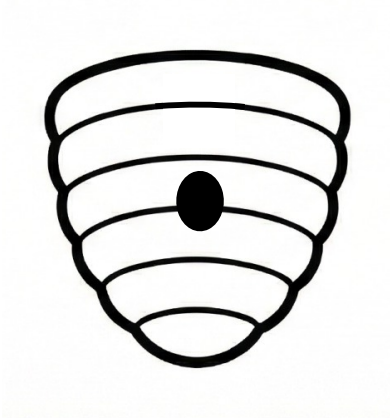

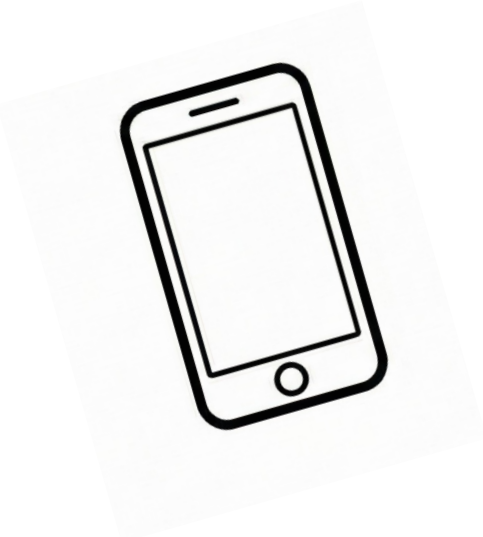

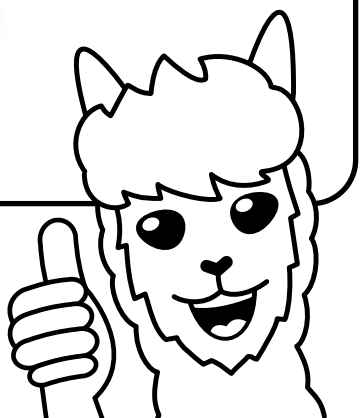

HVEM BOR HJEMME HOS DIG? TEGN ALLE I DIN FAMILIE.

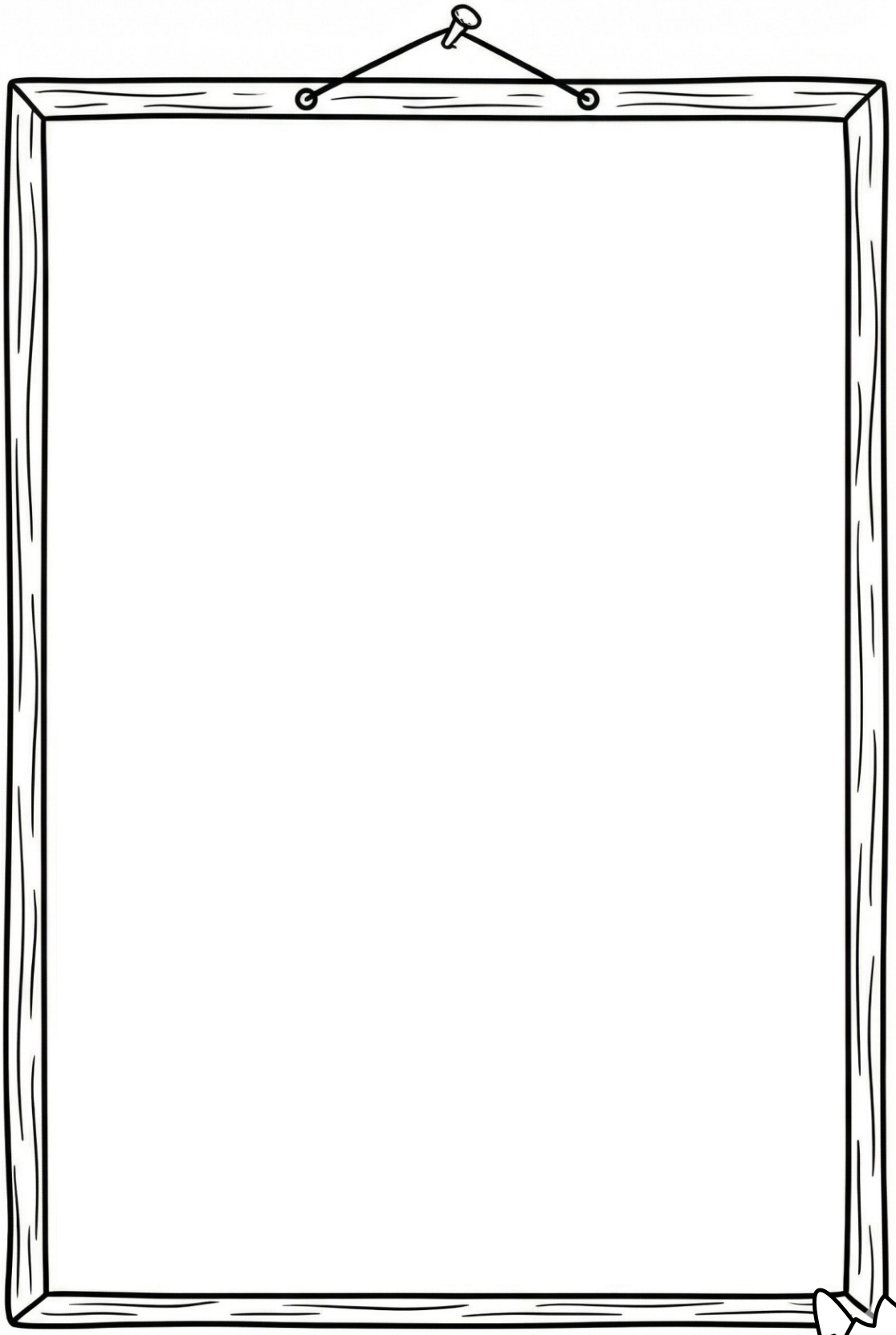