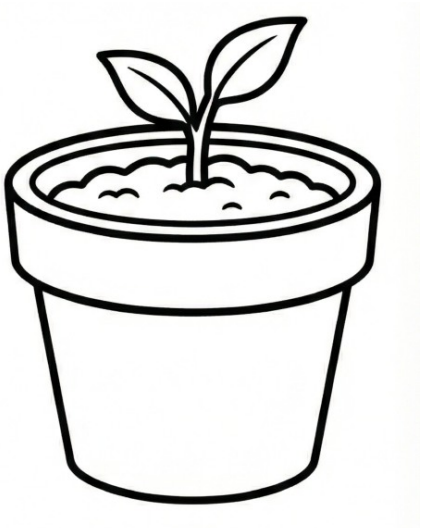

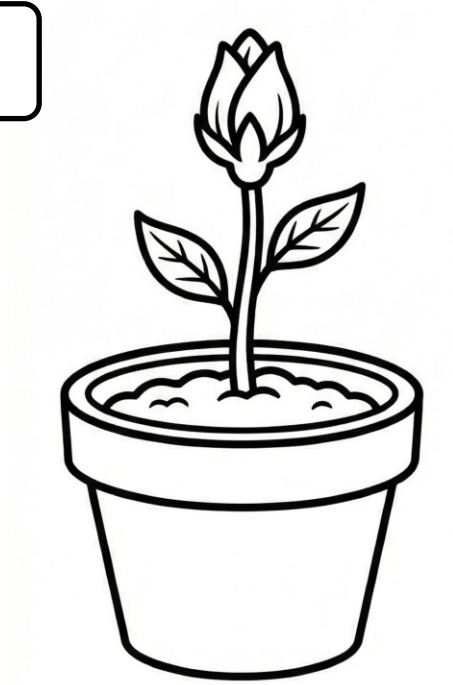

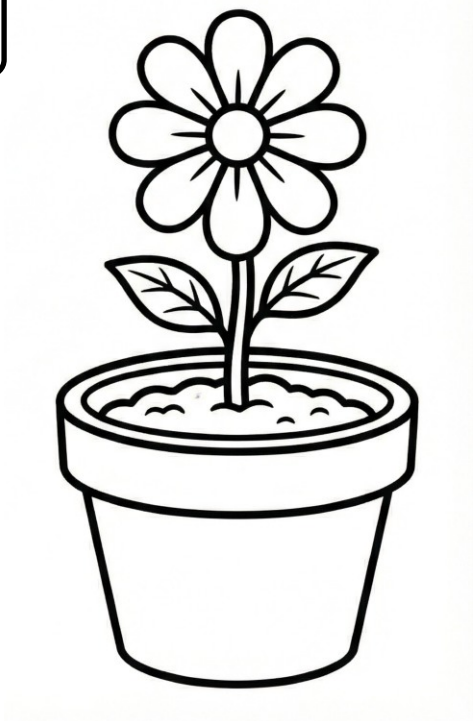

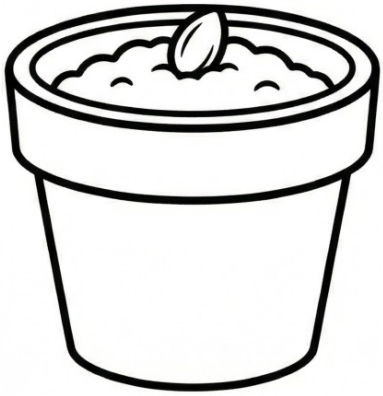

KAIP AUGA GĖLĖ? SUDĖLIOK PAVEIKSLĖLIUS TEISINGA TVARKA – UŽRAŠYK SKAIČIUS NUO 1 IKI 4.

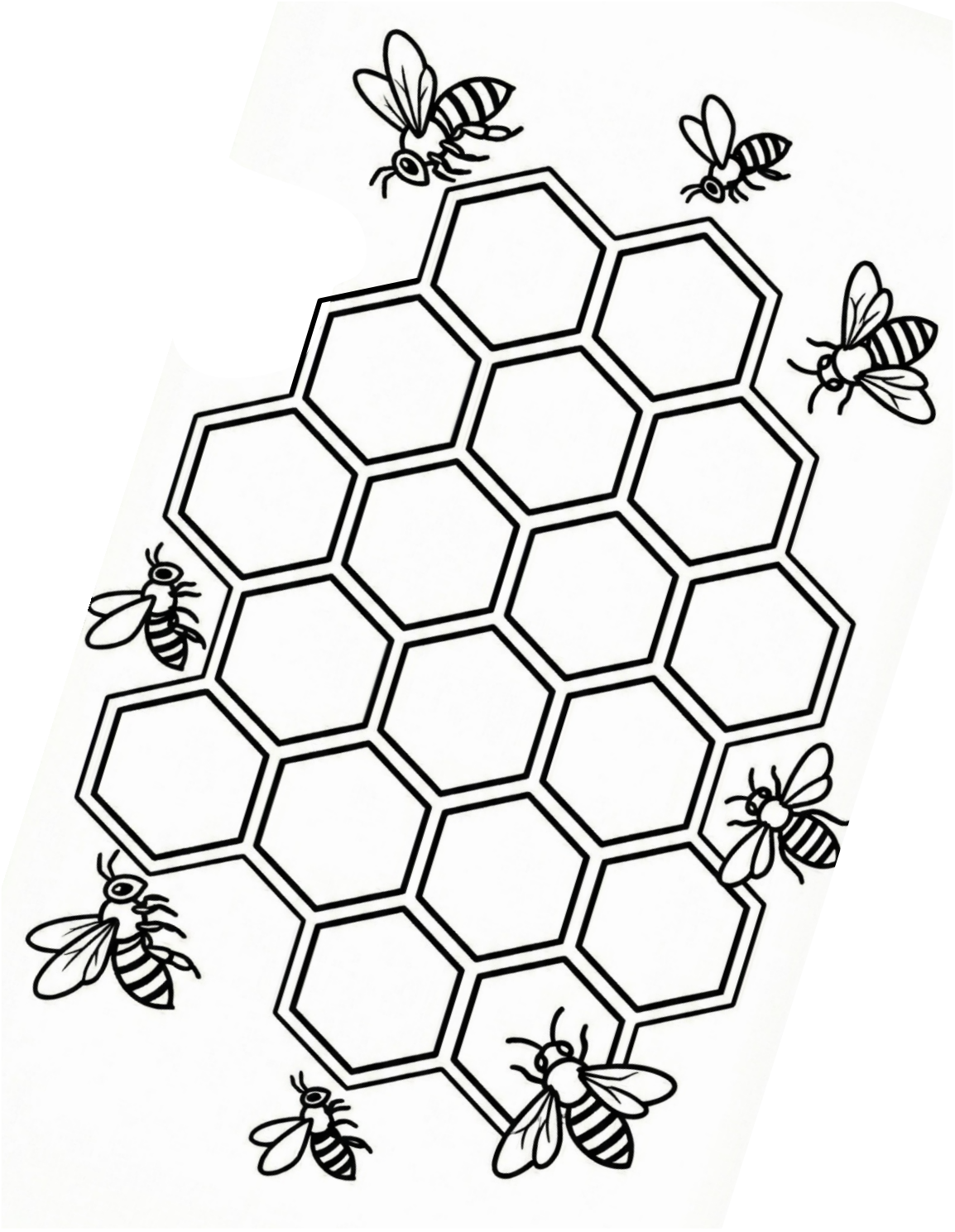

BITĖS YRA PUIKIOS MATEMATIKĖS! SUSKAIČIUOK KORIUS.
JEI 7 IŠ JŲ NUDAŽYSI GELTONAI, KIEK LIKS BALTŲ? ATSAKYMAS:

KIEK ČIA YRA FORMŲ?

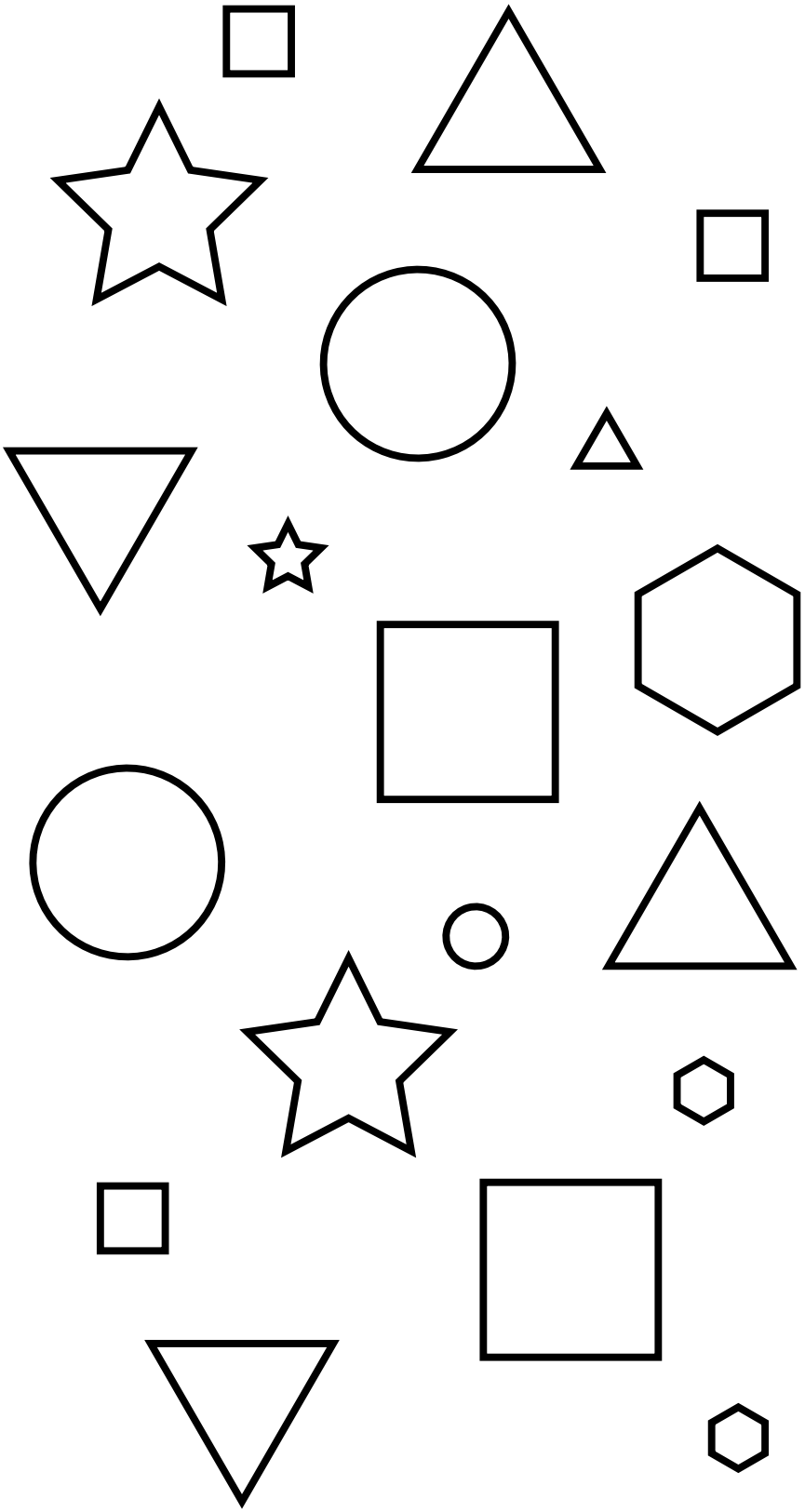

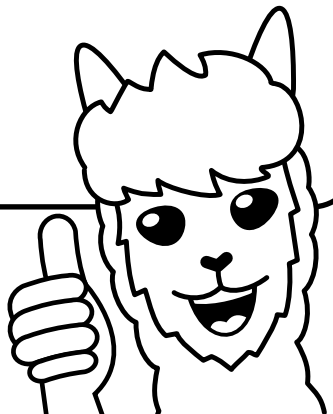

STAČIAKAMPIŲ?

TRIKAMPIŲ?

APVALIŲ?

MAŽŲ?

BITĖS LABAI DARBŠČIOS! APIBRAUK DALYKUS, KURIŲ BITEI REIKIA, KAD JI GYVENTŲ IR NEŠTŲ MEDŲ.

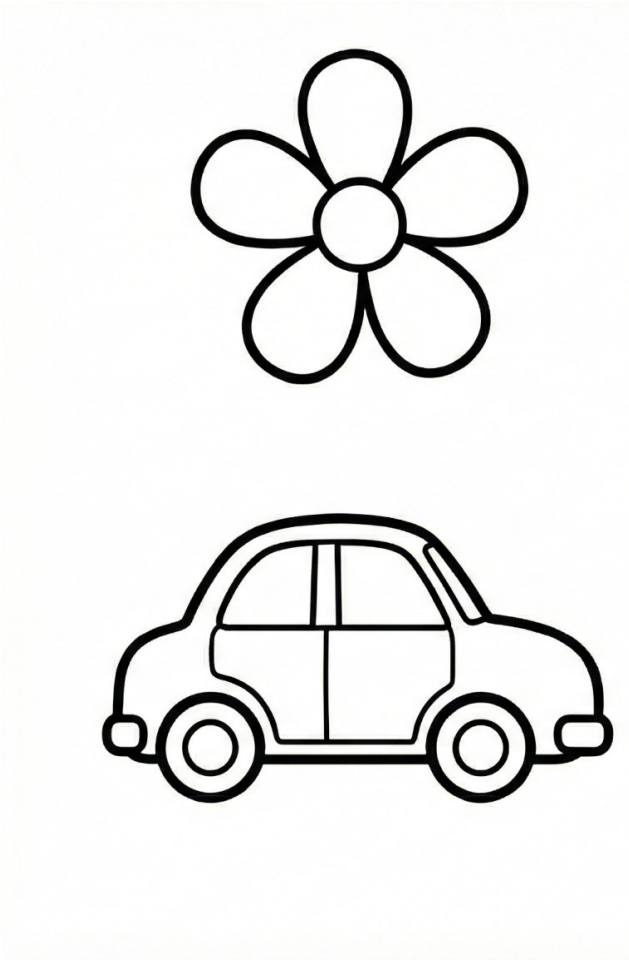

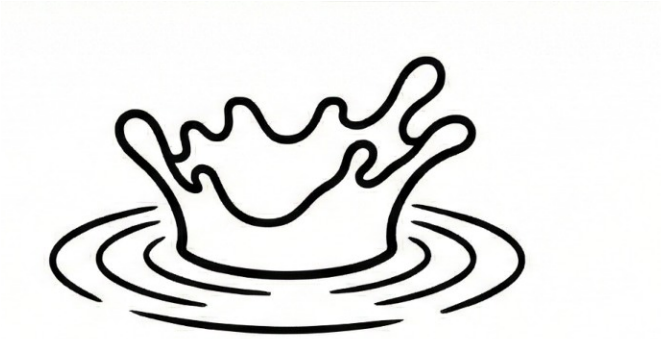

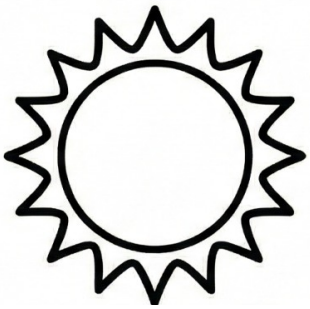

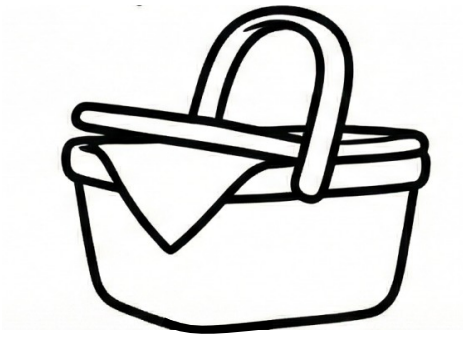

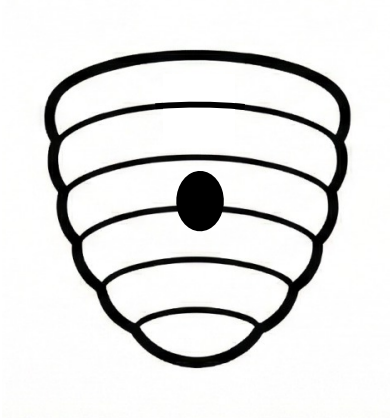

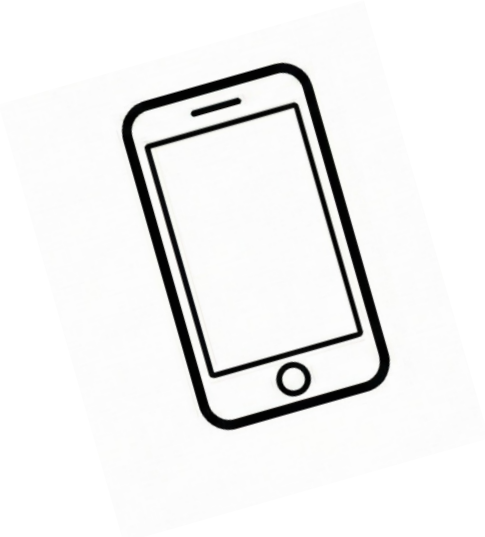

KAS GYVENA TAVO NAMUOSE? NUPIEŠK VISUS SAVO ŠEIMOS NARIUS.

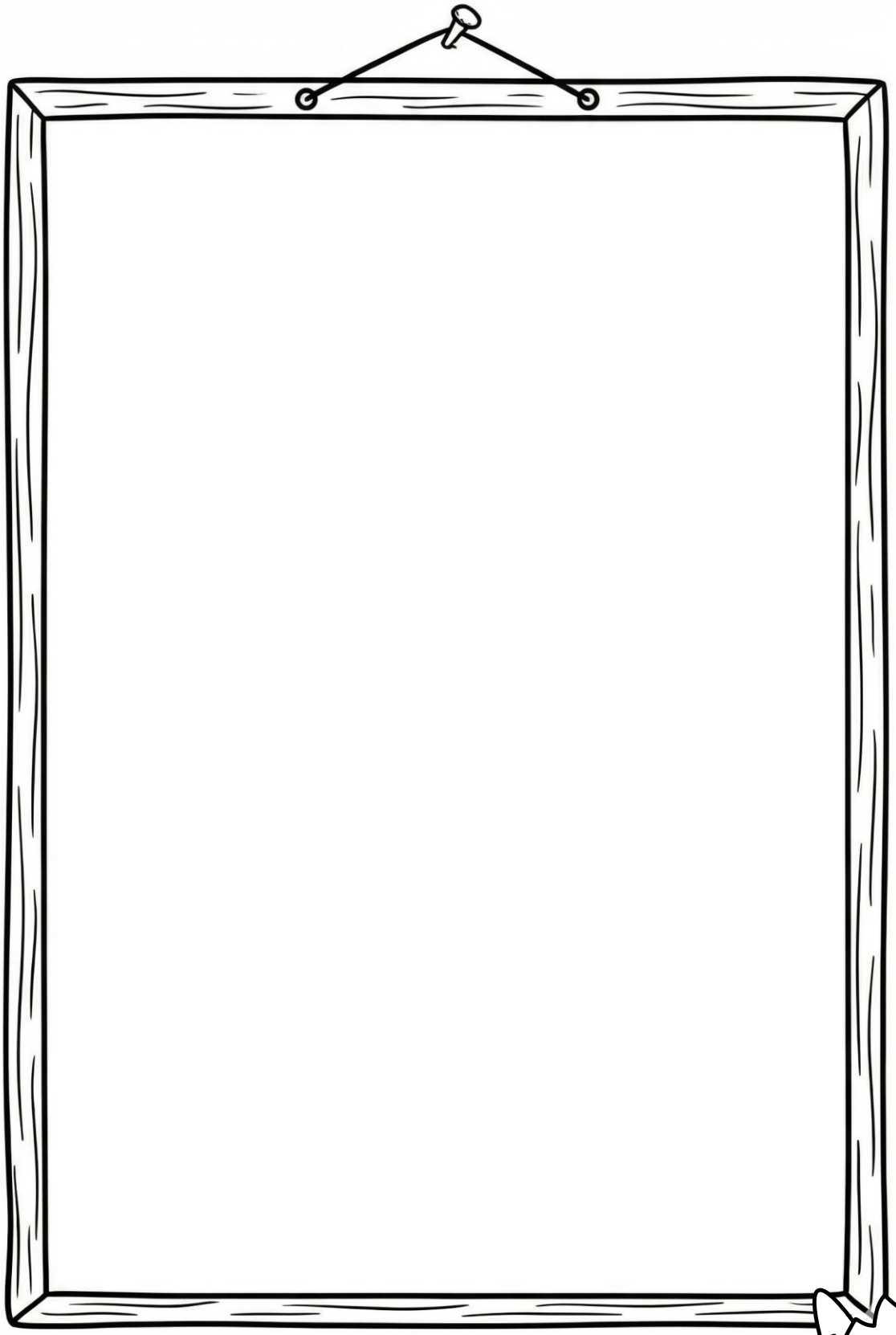