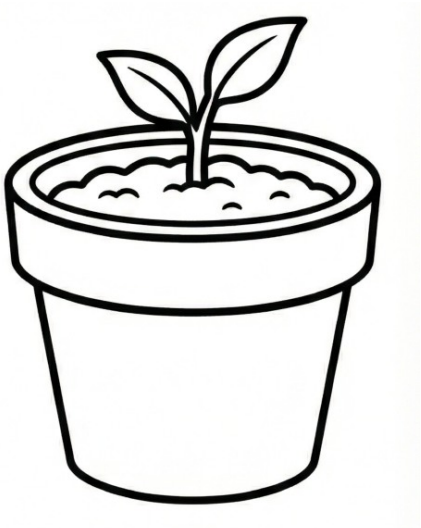

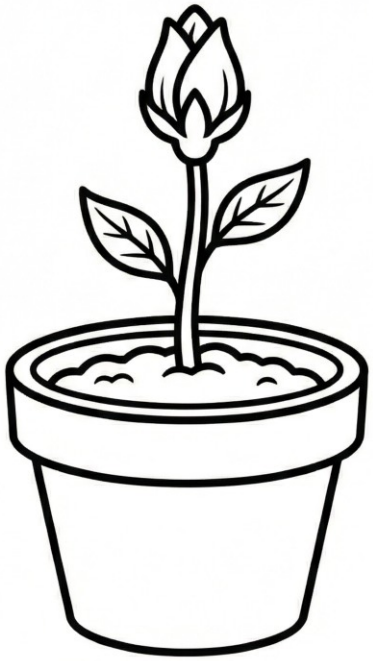

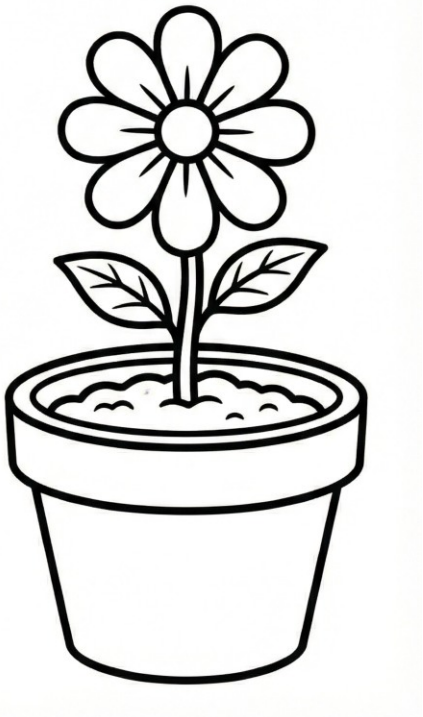

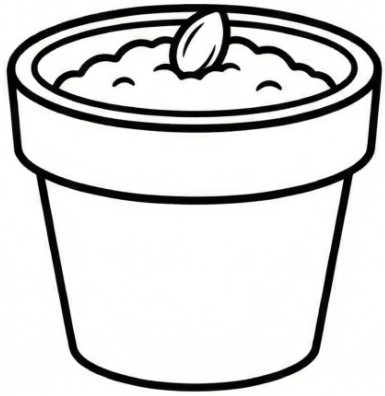

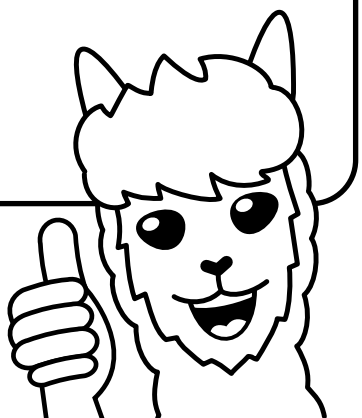

HUR VÄXER EN BLOMMA? SÄTT BILDERNA I RÄTT ORDNING GENOM ATT FYLLA I SIFFRORNA 1–4.

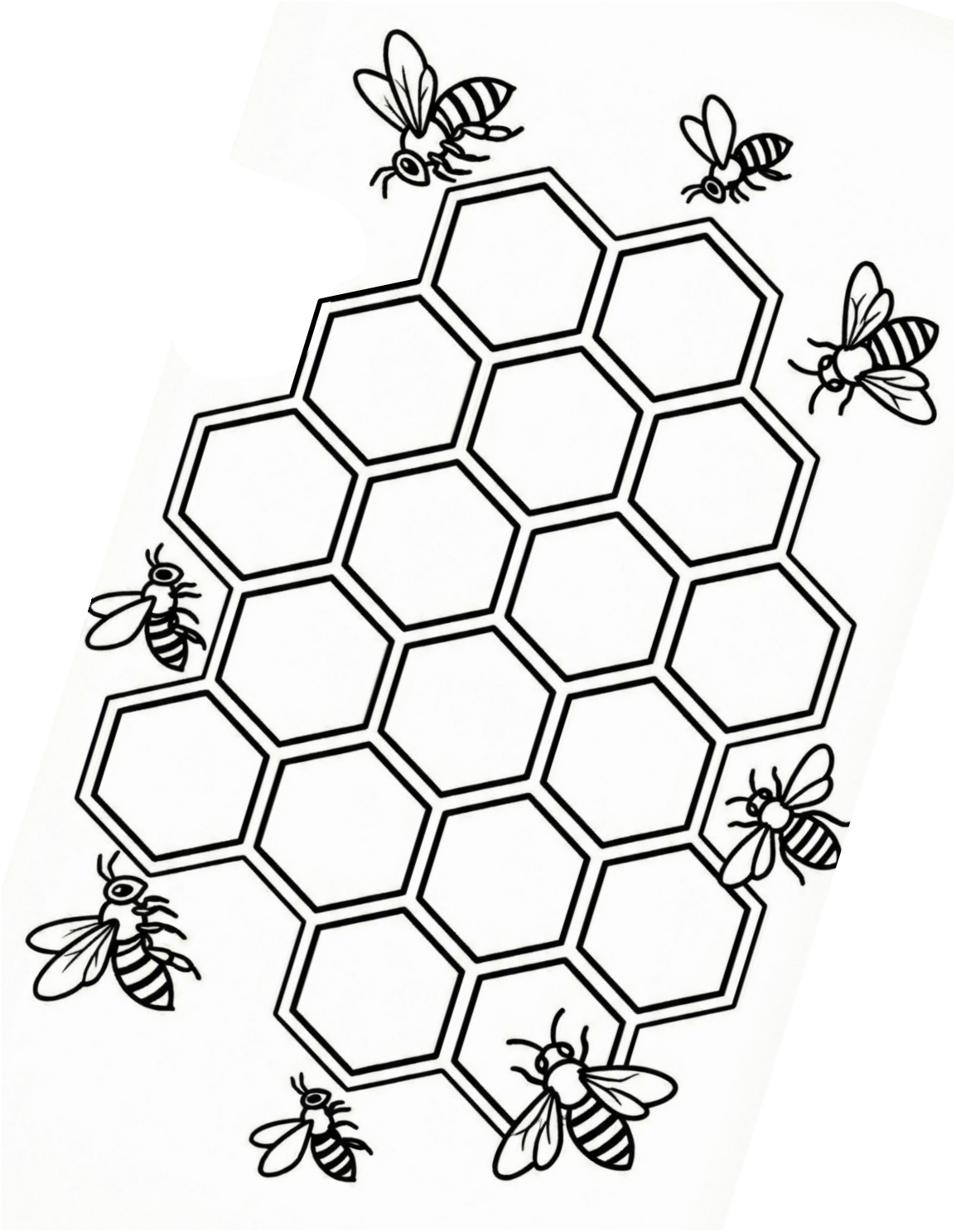

BIN ÄR SKICKLIGA MATEMATIKER! RÄKNA BIKAKORNA. OM DU MÅLAR 7 AV DEM GULA, HUR MÅNGA VITA BLIR DET KVAR? SVAR:

HUR MÅNGA FORMER FINNS DET?

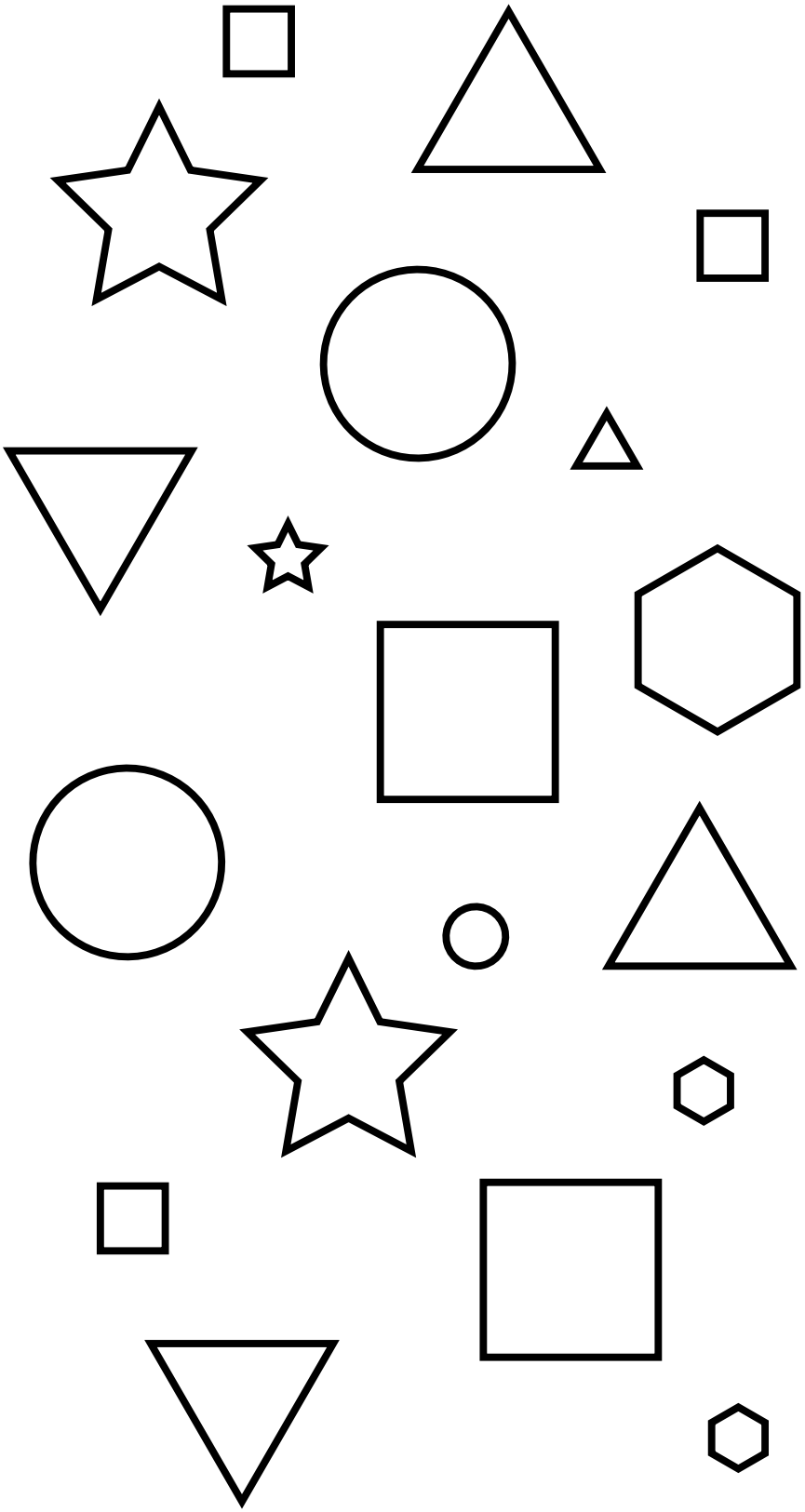

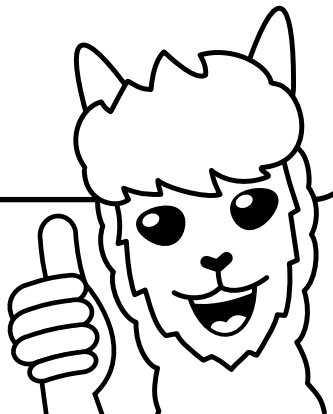

FYRHÖRNINGAR?

TRIANGLAR?

CIRKLAR?

SMÅ?

ALPA KIDS

Digitala kunskapsspel på svenska

alpakids.com

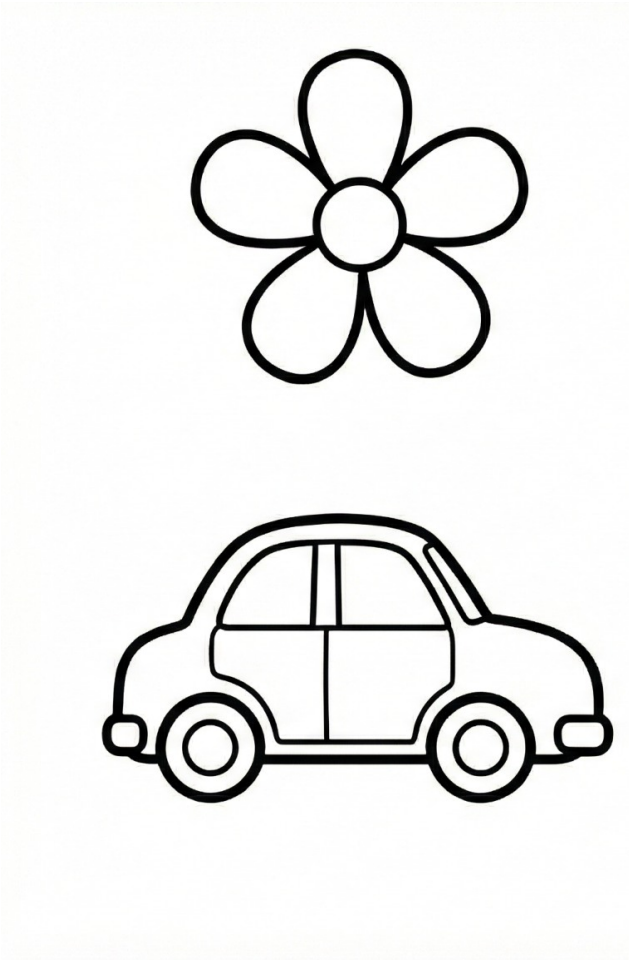

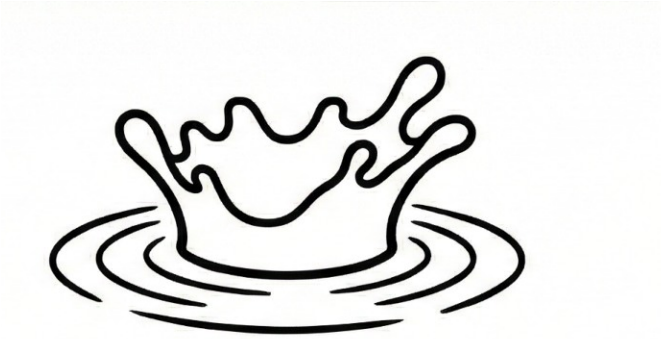

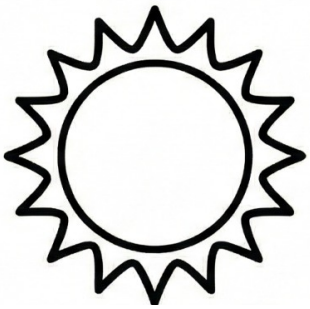

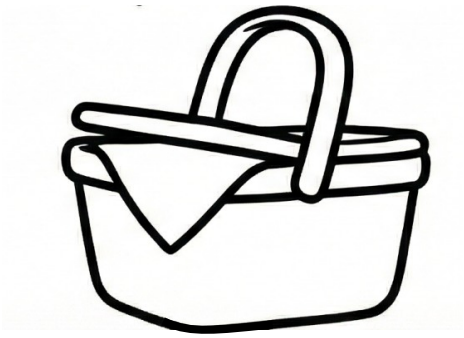

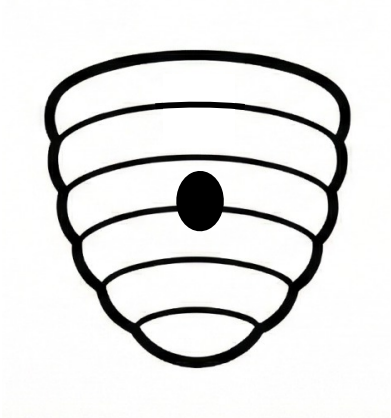

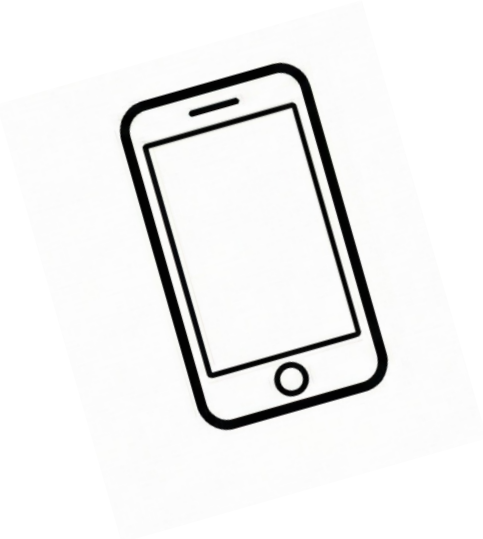

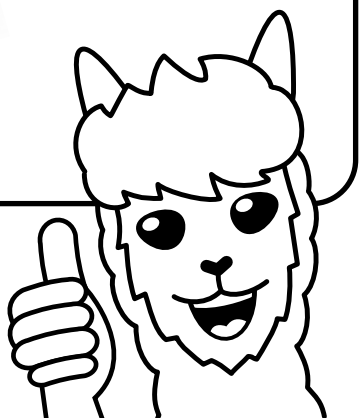

BIN ÄR VÄLDIGT ARBETSAMMA! RINGA IN DE SAKER SOM ETT BI BEHÖVER FÖR ATT LEVA OCH GÖRA HONUNG.

VEM BOR I DITT HEM? RITA ALLA DINA FAMILJEMEDLEMMAR.

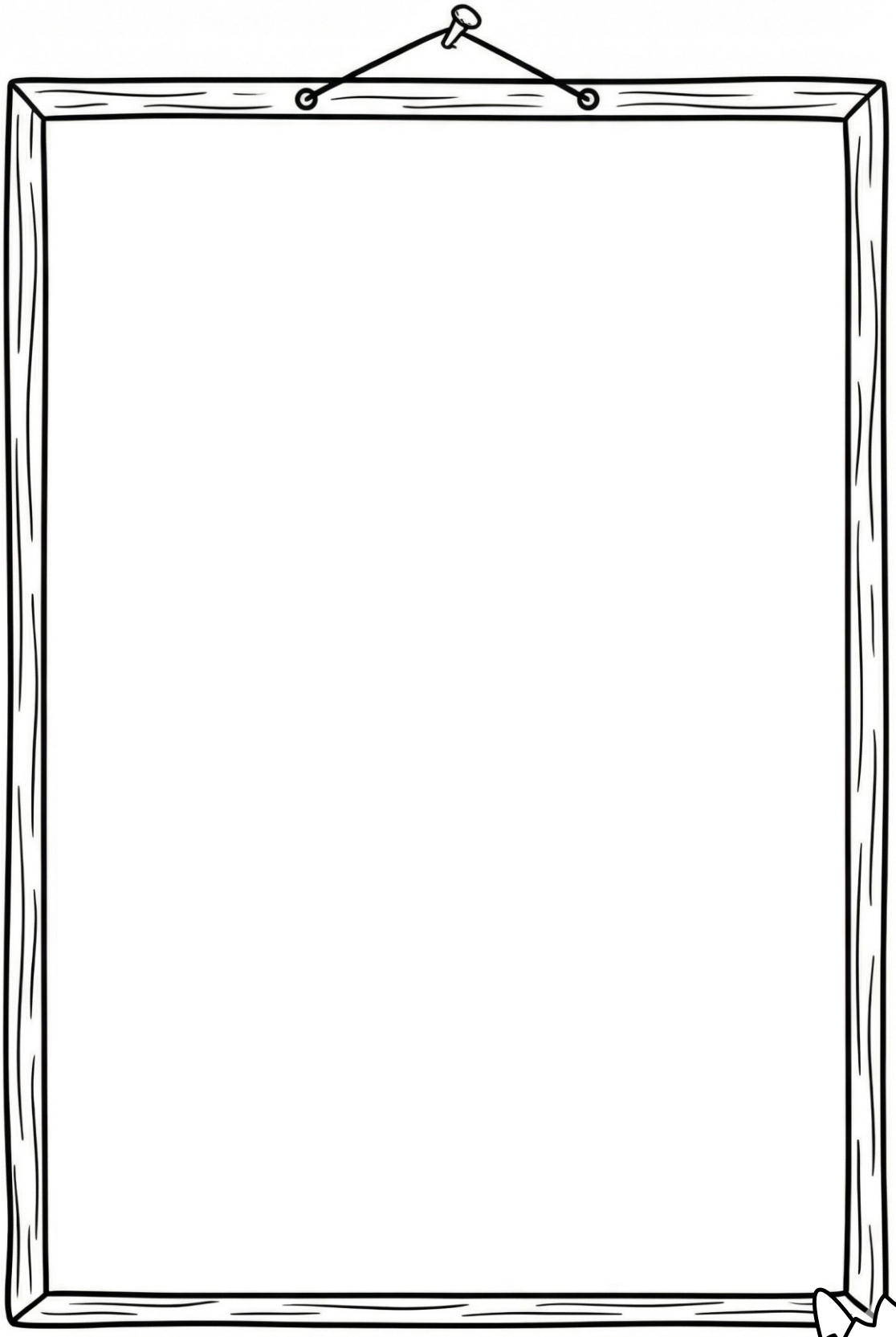